thamo graphe

Activités

<u>Première activité : l'arc en ciel</u>

On peux dessiner un arc en ciel en traçant plusieurs demis cercles.

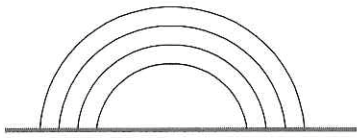

<u>Modèle :</u>

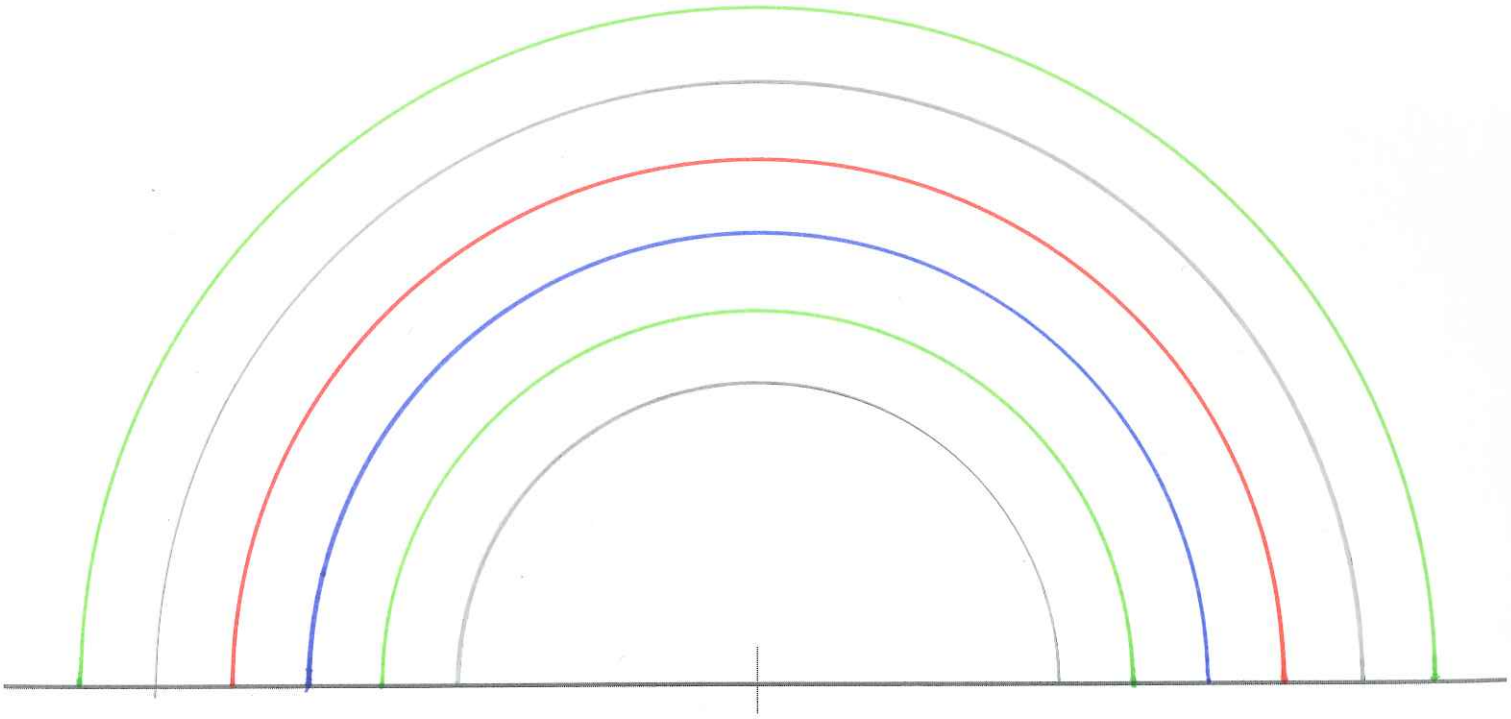

<u>Mon arc en ciel :</u>
(conseil : on peut par exemple tracer des demis cercles de rayon 4 cm ; 5 cm ; 6 cm ; 7 cm ; 8 cm ; et 9 cm)

Deuxième activité : la rosace

Modèle :

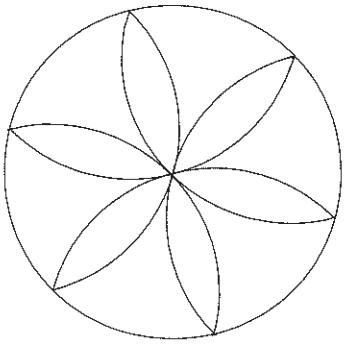

Ma rosace :

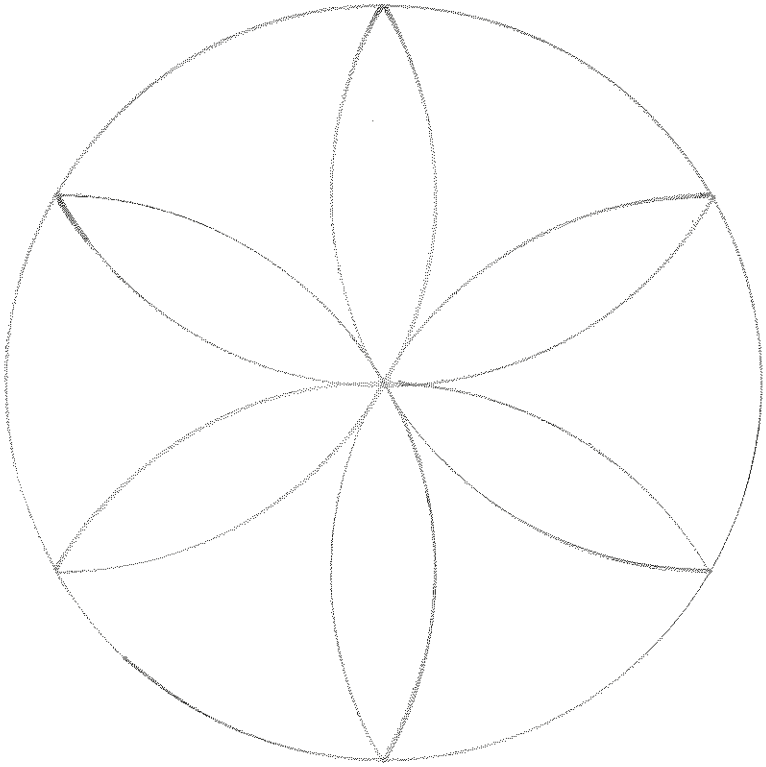

Troisième activité : le cœur

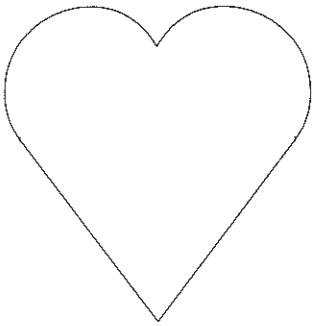

Modèle :

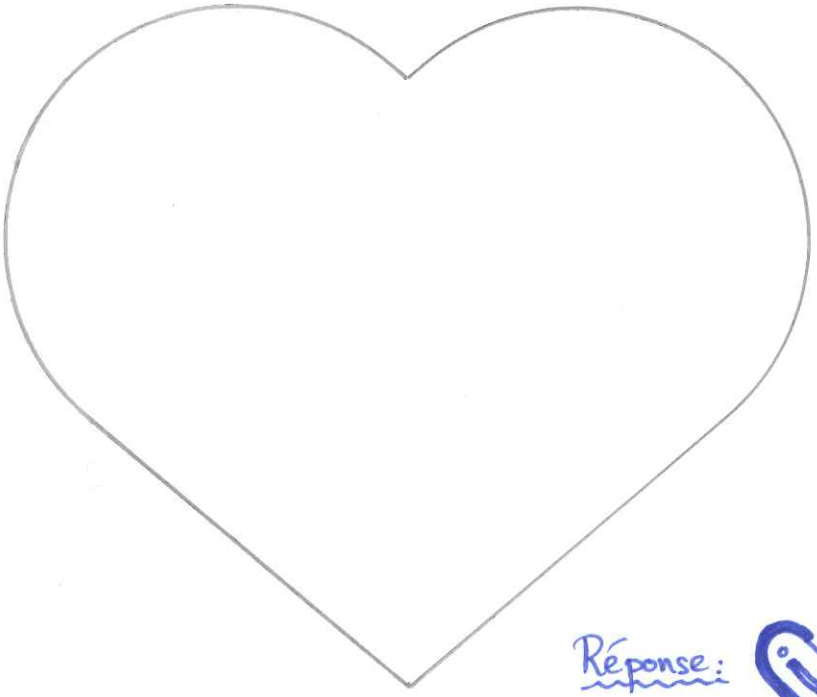

Mon cœur : (#'°'-'°'#)

(indice : il y a une astuce pour faire ce cœur très rapidement, essaye de la trouver !...)

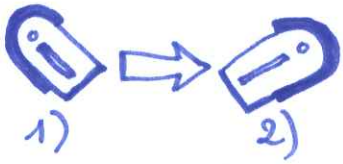

Réponse :

Petit Quizz :

1) Combien y a t-il d'angles droits dans le thaMographe ? → 2
2) Les trous du trace-cercles sont numérotés de combien à combien ? → de 10 à 110
3) Quel est le numéro du trou juste à droite du trou 78 ? → 78+5=83 (vérifié sur le thaMographe)